МЭИ(ТУ)

Кафедра теоретической механики и мехатроники Студент _____гр.____

**Экзаменационный билет** 31 15.6.2013г. ____ч.____ мин.

**Вопрос 1.** Определение ускорений точек при плоском движении (пример).

**Вопрос 2.** Вывод уравнения Лагранжа 2-го рода.

**Задача D-30.31.**

24

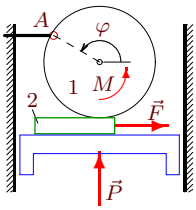


Диск радиусом $r$, массой $m_1$, шарнирно закреплен точкой обода $A$ к неподвижному кронштейну. К вертикально движущемуся поршню приложена сила $P$. Между поршнем и диском расположена пластина, скользящая по поршню. Диск катится по пластине без проскальзывания. Масса пластины равна $m_2$. К диску приложен момент $M$, к пластине — горизонтальная сила $F$. Составить уравнение движения системы. За обобщенную координату принять угол поворота диска $\varphi$.

МЭИ(ТУ)

Кафедра теоретической механики и мехатроники Студент _____гр.____

**Экзаменационный билет** 32 15.6.2013г. ____ч.____ мин.

**Вопрос 1.** Нормальное и касательное ускорение. Физический смысл компонент ускорения в естественных осях.

**Вопрос 2.** Уравнение Мещерского. Формула Циолковского.

**Задача D-30.32.**

24

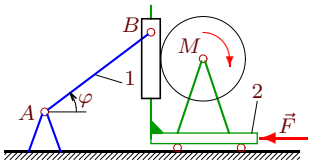


На тележке закреплен диск радиусом $R$, касающийся муфты $B$. Муфта скользит по вертикальной стойке, установленной на тележке. На диск действует момент $M$, к тележке приложена горизонтальная сила $F$. Длина кривошипа $AB$ равна $a$. Масса кривошипа равна $m_1$, Масса тележки — $m_2$. Составить уравнение движения системы. За обобщенную координату принять угол поворота кривошипа $\varphi$.

МЭИ(ТУ)

Кафедра теоретической механики и мехатроники Студент _____гр.____

**Экзаменационный билет** 33 15.6.2013г. ____ч.____ мин.

**Вопрос 1.** Уравнение трех угловых скоростей. Теорема трапеции. Следствие.

**Вопрос 2.** Функция Лагранжа. Уравнение Лагранжа 2-го рода для потенциальных полей.

**Задача D-30.33.**

24

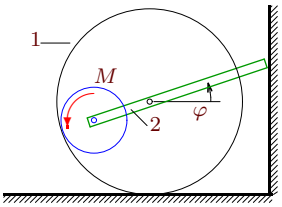


На оси обода радиусом $R$, массой $m_1$, шарнирно закреплен стержень длиной $L$, скользящий одним концом по вертикальной плоскости. На другом конце стержня шарнирно закреплен диск радиусом $r$, катящийся по внутренней поверхности обода. К диску приложен момент $M$. Качение обода по горизонтальной плоскости происходит без проскальзывания. Масса стержня $m_2$. Составить уравнение движения системы. За обобщенную координату принять угол поворота стержня $\varphi$.

МЭИ(ТУ)

Кафедра теоретической механики и мехатроники Студент _____гр.____

**Экзаменационный билет** 34 15.6.2013г. ____ч.____ мин.

**Вопрос 1.** Вектора угловой скорости и углового ускорения. Формула Эйлера для скорости точки тела. Распределение скоростей в теле.

**Вопрос 2.** Динамика системы. Уравнение движения.

**Задача D-30.34.** 24

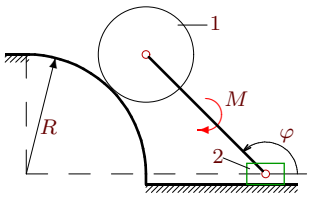


Диск массой $m_1$ радиусом $r$ соединен с ползуном стержнем длиной $3r$. Диск катится по цилиндрической поверхности радиусом $R = 2r$. К стержню приложен момент $M$. Масса ползуна $m_2$. Составить уравнение движения системы. За обобщенную координату принять угол поворота стержня $\varphi$.

МЭИ(ТУ)

Кафедра теоретической механики и мехатроники Студент _____гр.____

**Экзаменационный билет** 35 15.6.2013г. ____ч.____ мин.

**Вопрос 1.** Расчет фермы. Метод вырезания узлов. Сопоставление методов.

**Вопрос 2.** Вывод уравнения Лагранжа 2-го рода.

**Задача D-30.35.**



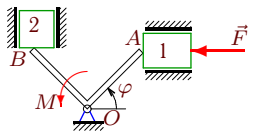


Стержни $OB$ и $OA$ жестко скреплены под углом $90°$. Бруски массой $m_1$ и $m_2$ движутся в горизонтальных и вертикальных направляющих. Концы стержней $A$ и $B$ скользят по граням брусков и приводят их в движение; $OA = a$, $OB = b$. Составить уравнение движения системы. За обобщенную координату принять $\varphi$.

МЭИ(ТУ)

Кафедра теоретической механики и мехатроники Студент _____гр.____

**Экзаменационный билет** 36 15.6.2013г. ____ч.____ мин.

**Вопрос 1.** Способы задания движения точки. Скорость и ускорение точки в декартовой системе координат.

**Вопрос 2.** Колебания механических систем с двумя степенями свободы. Коэффициент формы.

**Задача D-30.36.**

24

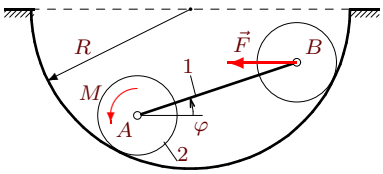


Оси цилиндров одинакового радиуса $r$ соединены стержнем $AB = 3r\sqrt{2}$ массой $m_1$. Цилиндры катятся по поверхности радиусом $R = 4r$. Масса цилиндра $A$ равна $m_2$. К оси $B$ приложена горизонтальная сила $F$, к цилиндру $A$ — момент $M$. Составить уравнение движения системы. За обобщенную координату принять угол поворота стержня $\varphi$.

МЭИ(ТУ)

Кафедра теоретической механики и мехатроники Студент _____гр.____

**Экзаменационный билет** 37 15.6.2013г. ____ч.____ мин.

**Вопрос 1.** Расчет фермы. Метод Риттера. Сопоставление методов.

**Вопрос 2.** Решение задач с двумя степенями свободы с помощью уравнения Лагранжа 2-го рода.

**Задача D-30.37.**

24

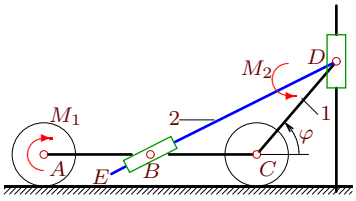


Оси цилиндров $A$ и $C$ одинакового радиуса $R$ соединены стержнем $AC$ длиной $2a$. На стержне шарнирно закреплена качающаяся муфта $B$, в которой скользит стержень $DE$ длиной $b$, соединенный с вертикально движущейся муфтой $D$. К цилиндру $A$ приложен момент $M_1$, к стержню $DE$ — $M_2$; $BC = CD = a$. Масса стержня $CD$ равна $m_1$, масса стержня $DE$ — $m_2$. Составить уравнение движения системы. За обобщенную координату принять угол поворота стержня $CD$ $\varphi$.

МЭИ(ТУ)

Кафедра теоретической механики и мехатроники Студент _____гр.____

**Экзаменационный билет** 38 15.6.2013г. ____ч.____ мин.

**Вопрос 1.** Момент силы относительно центра и относительно оси. Свойства пары сил.

**Вопрос 2.** Теория удара. Теорема Карно.

**Задача D-30.38.**

24

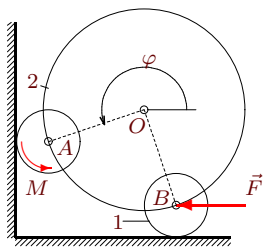


Оси цилиндров одинакового радиуса $r$ расположены на ободе диск радиусом $R = 4r$, $AO \perp BO$. Цилиндр 1 массой $m_1$ катится по горизонтальной плоскости, другой цилиндр — по вертикальной. Масса диска $m_2$. К оси цилиндра 1 приложена горизонтальная сила $F$. Момент $M$ приложен к цилиндру. Составить уравнение движения системы. За обобщенную координату принять угол поворота диска $\varphi$.

МЭИ(ТУ)

Кафедра теоретической механики и мехатроники Студент _____гр.____

**Экзаменационный билет** 39 15.6.2013г. ____ч.____ мин.

**Вопрос 1.** Условие равновесия произвольной системы сил.

**Вопрос 2.** Вращение тела вокруг неподвижной оси. Динамические реакции. Задача балансировки с помощью двух масс.

**Задача D-30.39.**

24

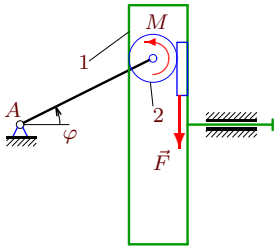


Цилиндр радиусом $r$, шарнирно закрепленный на кривошипе длиной $L$, катится без проскальзывания по внутренней поверхности корпуса кулисы, увлекая в движение пластину, с которой он находится в зацеплении. Пластина скользит по корпусу без сопротивления. К цилиндру приложен момент $M$, к пластине — вертикальная сила $F$. Масса кулисы — $m_1$, цилиндра — $m_2$. Составить уравнение движения системы. За обобщенную координату принять угол поворота кривошипа $\varphi$.

МЭИ(ТУ)

Кафедра теоретической механики и мехатроники Студент _____гр.____

**Экзаменационный билет** 40 15.6.2013г. ____ч.____ мин.

**Вопрос 1.** Уравнение трех угловых скоростей. Теорема трапеции. Следствие.

**Вопрос 2.** Поле сил. Потенциальные силы. Условие потенциальности поля. Потенциальная энергия.

**Задача D-30.40.**

24

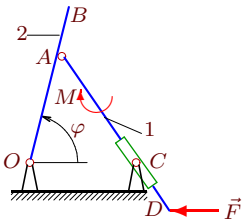


Стержень $AD$ длиной $a$, скользящий в качающейся муфте $C$, соединен шарниром $A$ с кривошипом $OB$ длиной $l$. К стержню $AD$ приложен момент $M$, к точке $D$ — горизонтальная сила $F$; $OA = CO = b$. Масса стержня $AD$ равна $m_1$, масса кривошипа $OB$ — $m_2$. Составить уравнение движения системы. За обобщенную координату принять угол поворота кривошипа $\varphi$.

МЭИ(ТУ)

Кафедра теоретической механики и мехатроники Студент _____гр.____

**Экзаменационный билет** 41 15.6.2013г. ____ч.____ мин.

**Вопрос 1.** Сферическое движение. Кинематические уравнения Эйлера в проекции на подвижные оси.

**Вопрос 2.** Колебания механических систем с двумя степенями свободы. Коэффициент формы.

**Задача D-30.41.** 24

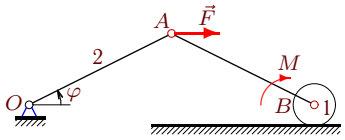


К стержню $AB$ шарнирного механизма приложен момент $M$, к шарниру $A$ – горизонтальная сила $F$. Масса цилиндра $m_1$, стержня $OA$ — $m_2$; $AO = AB = a$. Составить уравнение движения системы. За обобщенную координату принять $\varphi$.

МЭИ(ТУ)

Кафедра теоретической механики и мехатроники Студент _____гр.____

**Экзаменационный билет** 42 15.6.2013г. ____ч.____ мин.

**Вопрос 1.** Сферическое движение. Кинематические уравнения Эйлера в проекции на подвижные оси.

**Вопрос 2.** Механическая (материальная) система. Силы внутренние и внешние. Масса системы. Центр масс. Моменты инерции.

**Задача D-30.42.**

24

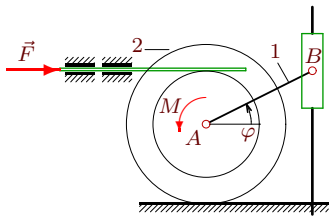


Своим внешним ободом блок (радиусы $R$ и $r$) катится по горизонтальной поверхности. Муфта, надетая на гладкий вертикальный стержень, соединена с осью блока стержнем $AB$ длиной $L$. Шток, скользящий в горизонтальных направляющих, находится в зацеплении с внутренним радиусом блока. Масса стержня $m_1$, блока — $m_2$. Радиус инерции блока $i$. К штоку приложена горизонтальная сила $F$, к блоку — момент $M$. Составить уравнение движения системы. За обобщенную координату принять угол поворота стержня $\varphi$.

МЭИ(ТУ)

Кафедра теоретической механики и мехатроники Студент _____гр.____

**Экзаменационный билет** 43 15.6.2013г. ____ч.____ мин.

**Вопрос 1.** Момент силы относительно центра и относительно оси. Свойства пары сил.

**Вопрос 2.** Вычисление кинетической энергии тела.

**Задача D-30.43.**

24

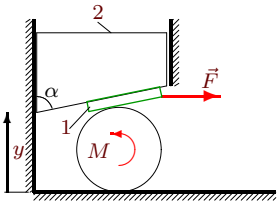


Между цилиндром радиусом $R$ и скошенным прессом (призмой) зажата пластина, скользящая по гладкой поверхности пресса. Масса пластины $m_1$, призмы — $m_2$. К цилиндру приложен момент $M$, к пластине — горизонтальная сила $F$. Проскальзывание в точках контакта цилиндра отсутствует. Составить уравнение движения системы. За обобщенную координату принять перемещение пресса $y$.

МЭИ(ТУ)

Кафедра теоретической механики и мехатроники Студент _____гр.____

**Экзаменационный билет** 44 15.6.2013г. ____ч.____ мин.

**Вопрос 1.** Уравнение трех угловых скоростей. Теорема трапеции. Следствие.

**Вопрос 2.** Общее уравнение динамики. Обобщенные силы.

**Задача D-30.44.**

24

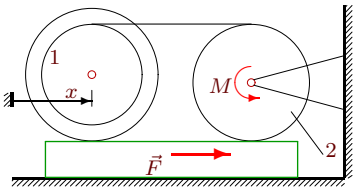


Блок массой $m_1$ с внешним радиусом $R$ и внутренним $r$ катится без проскальзывания по бруску, скользящему по гладкой горизонтальной поверхности. По этому же бруску катится и цилиндр с неподвижной осью. Цилиндр и блок огибает горизонтальная нить. Масса цилиндра $m_2$. Момент инерции блока $J$. На цилиндр действует момент $M$, на брусок — горизонтальная сила $F$. Составить уравнение движения системы. За обобщенную координату принять координату $x$ оси блока.

МЭИ(ТУ)

Кафедра теоретической механики и мехатроники Студент _____гр.____

**Экзаменационный билет** 45 15.6.2013г. ____ч.____ мин.

**Вопрос 1.** Плоское движение. Закон движения. Кинематические графы.

**Вопрос 2.** Колебания механических систем с одной степенью свободы. Устойчивость по Ляпунову. Теорема Лагранжа-Дирихле.

**Задача D-30.45.**

24

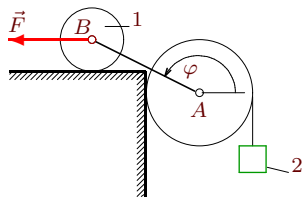


Ось невесомого диска $A$, без проскальзывания катящегося по вертикальной стенке, соединена стержнем $AB$ длиной $L$ с диском $B$ радиусом $R$, массой $m_1$. Груз $c$ массой $m_2$ висит на вертикальной нити, навитой на диск $A$. Горизонтальная сила $F$ приложена к оси диска $B$. Составить уравнение движения системы. За обобщенную координату принять угол поворота стержня $\varphi$.

МЭИ(ТУ)

Кафедра теоретической механики и мехатроники Студент _____гр.____

**Экзаменационный билет** 46 15.6.2013г. ____ч.____ мин.

**Вопрос 1.** Теорема о скоростях точек неизменяемого отрезка.

**Вопрос 2.** Принцип возможных перемещений. Определение реакций опор с помощью принципа возможных перемещений.

**Задача D-30.46.**

24

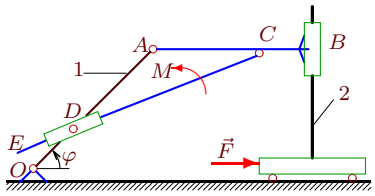


Горизонтальный стержень $AB$ жестко соединен с муфтой $B$. Муфта скользит по вертикальному стержню, установленному на подвижной тележке. На кривошипе $OA$ длиной $a$ закреплена качающаяся муфта $D$, в которой скользит стержень $CE$, шарнирно прикрепленный к стержню $AB$. Масса кривошипа равна $m_1$, тележки вместе с вертикальным стержнем — $m_2$; $AC = AD = b$, $CE = L$. К стержню $CE$ приложен момент $M$, к тележке — горизонтальная сила $F$. Составить уравнение движения системы. За обобщенную координату принять угол поворота кривошипа $\varphi$.

МЭИ(ТУ)

Кафедра теоретической механики и мехатроники Студент _____гр.____

**Экзаменационный билет** 47 15.6.2013г. ____ч.____ мин.

**Вопрос 1.** Ускорения точек тела при плоском движении

**Вопрос 2.** Теорема об изменении количества движения системы.

**Задача D-30.47.**

24

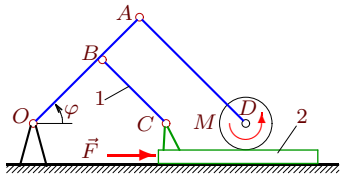


Цилиндр радиусом $R$ катится по горизонтальной поверхности платформы, скользящей по гладкой плоскости. Стержень $BC = a$ шарнирно соединяет кривошип $OA$ и платформу. К платформе приложена горизонтальная сила $F$, к цилиндру — момент $M$; $OB = a$, $OA = AD = b$. Масса стержня $BC$ равна $m_1$, платформы — $m_2$. Составить уравнение движения системы. За обобщенную координату принять угол поворота кривошипа $\varphi$.

МЭИ(ТУ)

Кафедра теоретической механики и мехатроники Студент _____гр.____

**Экзаменационный билет** 48 15.6.2013г. ____ч.____ мин.

**Вопрос 1.** Вращательное движение. Закон движения. Угловая скорость и угловое ускорение тела.

**Вопрос 2.** Несвободное движение точки. Уравнение Лагранжа 1-го рода.

**Задача D-30.48.** 24

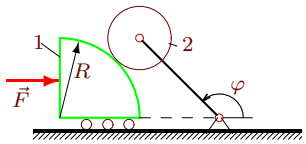


Груз массой $m_1$ движется на невесомых подшипниках по горизонтальной плоскости. По боковой цилиндрической поверхности груза радиусом $R = 4r$ катится диск радиусом $r$, закрепленный на стержне длиной $5r$. К грузу приложена сила $F$. Масса диска $m_2$. Составить уравнение движения системы. За обобщенную координату принять угол поворота стержня $\varphi$.

МЭИ(ТУ)

Кафедра теоретической механики и мехатроники Студент _____гр.____

**Экзаменационный билет** 49 15.6.2013г. ____ч.____ мин.

**Вопрос 1.** Центростремительное и вращательное ускорение. Формула Ривальса. Распределение ускорений в теле.

**Вопрос 2.** Вывод уравнения Лагранжа 2-го рода.

**Задача D-30.49.**

24

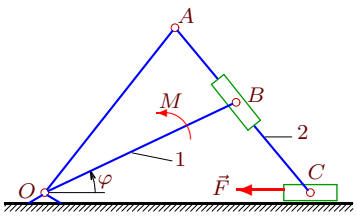


На стержень $AC$ двухзвенника $OAC$ надета невесомая муфта $B$, шарнирно закрепленная на кривошипе $OB$ длиной $a$. К кривошипу приложен момент $M$, к ползуну $C$, скользящему по горизонтальной поверхности, сила $F$; $OA = AC = a$. Масса кривошипа равна $m_1$, масса стержня $AC$ — $m_2$. Составить уравнение движения системы. За обобщенную координату принять угол поворота кривошипа $\varphi$.

МЭИ(ТУ)

Кафедра теоретической механики и мехатроники Студент _____гр.____

**Экзаменационный билет** 50 15.6.2013г. ____ч.____ мин.

**Вопрос 1.** Приведение системы сил к центру. Варианты условия равновесия плоской системы сил.

**Вопрос 2.** Кинетическая энергия пространственного движения тела.

**Задача D-30.50.** 24

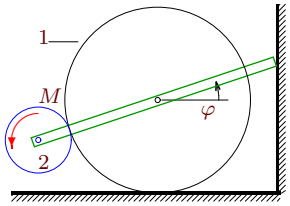


На оси цилиндра радиусом $R$, массой $m_1$, шарнирно закреплен стержень длиной $L$, скользящий одним концом по вертикальной плоскости. На другом конце стержня шарнирно закреплен диск радиусом $r$, катящийся по внешней поверхности цилиндра. К диску приложен момент $M$. Качение цилиндра по горизонтальной плоскости происходит без проскальзывания. Масса диска $m_2$. Составить уравнение движения системы. За обобщенную координату принять угол поворота стержня $\varphi$.

МЭИ(ТУ)

Кафедра теоретической механики и мехатроники Студент _____гр.____

**Экзаменационный билет** 51 15.6.2013г. ____ч.____ мин.

**Вопрос 1.** Сферическое движение. Кинематические уравнения Эйлера в проекции на подвижные оси.

**Вопрос 2.** Колебания механических систем с двумя степенями свободы. Коэффициент формы.

**Задача D-30.51.**



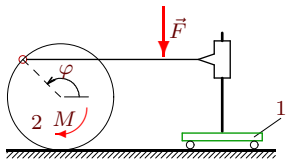


К муфте, движущейся по вертикальной стойке, закрепленной на тележке массой $m_1$, жестко прикреплена горизонтальная тяга, шарнирно соединенная с ободом диска. Масса диска $m_2$, радиус $R$. Момент $M$ приложен к диску, сила $F$ — к тяге. Составить уравнение движения системы. За обобщенную координату принять $\varphi$.

МЭИ(ТУ)

Кафедра теоретической механики и мехатроники Студент _____гр.____

**Экзаменационный билет** 52 15.6.2013г. ____ч.____ мин.

**Вопрос 1.** Вращательное движение. Закон движения. Угловая скорость и угловое ускорение тела.

**Вопрос 2.** Уравнение Мещерского. Формула Циолковского.

**Задача D-30.52.**

24

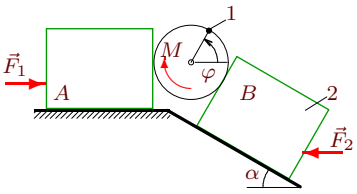


Груз $A$ скользит по горизонтальной плоскости, $B$ — по наклонной. Невесомый цилиндр радиусом $r$, зажатый между ними, катится без проскальзывания по их граням. На ободе цилиндра находится точка массой $m_1$. Масса груза $B$ равна $m_2$. К диску приложен момент $M$, к грузам — горизонтальные силы $F_1$ и $F_2$. Составить уравнение движения системы. За обобщенную координату принять угол поворота цилиндра $\varphi$.

МЭИ(ТУ)

Кафедра теоретической механики и мехатроники Студент _____гр.____

**Экзаменационный билет** 53 15.6.2013г. ____ч.____ мин.

**Вопрос 1.** Сила как вектор. Системы сил (сходящиеся, параллельные, плоская система). Эквивалентные системы сил. Уравновешенная система. Равнодействующая.

**Вопрос 2.** Принцип Даламбера. Силы инерции. Классификация связей. Возможные перемещения, число степеней свободы, обобщенные координаты.

**Задача D-30.53.**

24

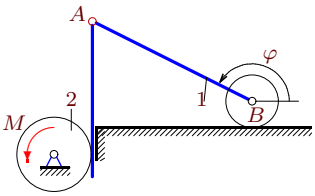


Диск радиусом $r$, шарнирно закрепленный на конце стержня $AB = a$, катится по горизонтальной поверхности. Вертикальный шток касается цилиндра радиусом $R$ с неподвижной осью и скользит по вертикальной плоскости. Масса стержня равна $m_1$, цилиндра — $m_2$. К цилиндру приложен момент $M$. Составить уравнение движения системы. За обобщенную координату принять угол поворота стержня $\varphi$.

МЭИ(ТУ)

Кафедра теоретической механики и мехатроники Студент _____гр.____

**Экзаменационный билет** 54 15.6.2013г. ____ч.____ мин.

**Вопрос 1.** Теорема о концах векторов скоростей точек неизменяемого отрезка.

**Вопрос 2.** Теория удара. Теорема Карно.

**Задача D-30.54.** *24*

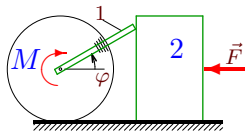


Цилиндр радиусом $r$ катится по горизонтальной поверхности. Стержень длиной $a$ массой $m_1$ жестко соединен с цилиндром и скользит по грани подвижного блока массой $m_2$. Составить уравнение движения системы. За обобщенную координату принять $\varphi$.

МЭИ(ТУ)

Кафедра теоретической механики и мехатроники Студент _____гр.____

**Экзаменационный билет** 55 15.6.2013г. ____ч.____ мин.

**Вопрос 1.** Определение ускорений точек при плоском движении (пример).

**Вопрос 2.** Принцип Даламбера. Силы инерции. Классификация связей. Возможные перемещения, число степеней свободы, обобщенные координаты.

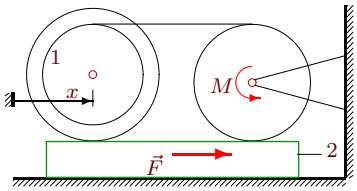

**Задача D-30.55.** 24

Блок массой $m_1$ с внешним радиусом $R$ и внутренним $r$ катится без проскальзывания по бруску, скользящему по гладкой горизонтальной поверхности. По этому же бруску катится и цилиндр с неподвижной осью. Цилиндр и блок огибает горизонтальная нить. Масса бруска $m_2$. Момент инерции блока $J$. На цилиндр действует момент $M$, на брусок — горизонтальная сила $F$. Составить уравнение движения системы. За обобщенную координату принять координату $x$ оси блока.

МЭИ(ТУ)

Кафедра теоретической механики и мехатроники Студент _____гр.____

**Экзаменационный билет** 56 15.6.2013г. ____ч.____ мин.

**Вопрос 1.** Теорема о скоростях точек неизменяемого отрезка.

**Вопрос 2.** Вывод уравнения Лагранжа 2-го рода.

**Задача D-30.56.**

24

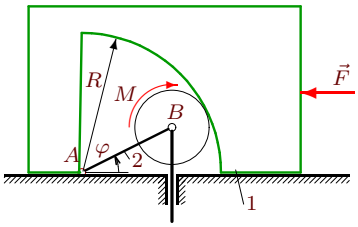


Груз массой $m_1$, имеющий вырез цилиндрической формы радиусом $R$, скользит по горизонтальной поверхности. Диск радиусом $r$, закрепленный на вертикальном штоке, катится без проскальзывания по поверхности выреза. Центр диска шарнирно закреплен на стержне $AB$ длиной $R-r$ . К диску приложен момент $M$, к грузу — сила $F$. Масса стержня — $m_2$. Составить уравнение движения системы. За обобщенную координату принять угол поворота стержня $\varphi$.

МЭИ(ТУ)

Кафедра теоретической механики и мехатроники Студент _____гр.____

**Экзаменационный билет** 57 15.6.2013г. ____ч.____ мин.

**Вопрос 1.** Простейшие движения твердого тела. Поступательное движение. Закон движения. Скорости и ускорения точек тела.

**Вопрос 2.** Теория удара. Теорема Карно.

**Задача D-30.57.**

24

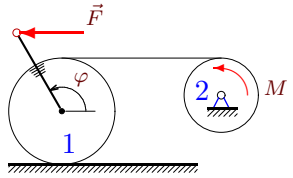


Цилиндр массой $m_1$ радиуса $R$ жестко соединен с невесомым стержнем длиной $a$. Нить, параллельная основанию, по которому катится цилиндр, связывает его с диском массой $m_2$ радиуса $r$. Составить уравнение движения системы. За обобщенную координату принять $\varphi$.

МЭИ(ТУ)

Кафедра теоретической механики и мехатроники Студент _____гр.____

**Экзаменационный билет** 58 15.6.2013г. ____ч.____ мин.

**Вопрос 1.** Уравновешивающая сила. Внутренние и внешние силы. Сосредоточенные и распределенные силы (объемные, поверхностные). Аксиомы. Связи.

**Вопрос 2.** Теорема об изменении количества движения системы.

**Задача D-30.58.**

24

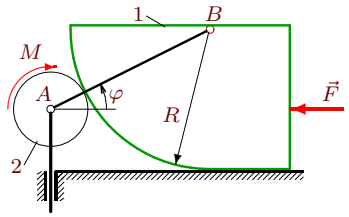


Диск радиусом $r$, шарнирно закрепленный на вертикальном штоке, катится без проскальзывания по цилиндрической радиусом $R$ боковой поверхности груза, скользящего по горизонтальной плоскости. Стержень $AB$ длиной $R + r$ соединяет центр диска с осью цилиндрической поверхности. К диску приложен момент $M$, к грузу — сила $F$. Масса груза — $m_1$, диска — $m_2$. Составить уравнение движения системы. За обобщенную координату принять угол поворота стержня $\varphi$.

МЭИ(ТУ)

Кафедра теоретической механики и мехатроники Студент _____гр.____

**Экзаменационный билет** 59 15.6.2013г. ____ч.____ мин.

**Вопрос 1.** Сложное движение точки. Относительное, переносное и абсолютное движение.

**Вопрос 2.** Вывод уравнения Лагранжа 2-го рода.

**Задача D-30.59.**

24

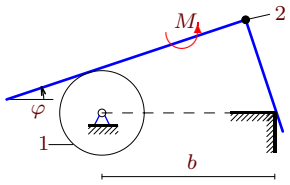


Невесомый уголок, составленный из двух жестко соединенных взаимно перпендикулярных стержней, опирается без проскальзывания на диск массой $m_1$, радиусом $R$, с неподвижной осью и гладкий угол. На уголке, к которому приложен момент $M$, находится точка массой $m_2$. Все тела расположены в горизонтальной плоскости. Составить уравнение движения системы. За обобщенную координату принять угол поворота уголка $\varphi$.

МЭИ(ТУ)

Кафедра теоретической механики и мехатроники Студент _____гр.____

**Экзаменационный билет** 60 15.6.2013г. ____ч.____ мин.

**Вопрос 1.** Вращательное движение. Закон движения. Угловая скорость и угловое ускорение тела.

**Вопрос 2.** Кинетическая энергия пространственного движения тела.

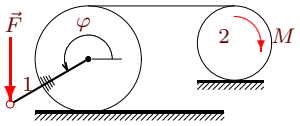

**Задача D-30.60.** 24

Цилиндр жестко соединен с однородным стержнем массой $m_1$ длиной $a$, к которому приложена вертикальная сила $F$. Радиус цилиндра $R$. Нить, параллельная основанию, по которому катится цилиндр, связывает его с диском массой $m_2$ радиуса $r$. Составить уравнение движения системы. За обобщенную координату принять $\varphi$.